- **Osserva le immagini. Esse formano un insieme di .....**

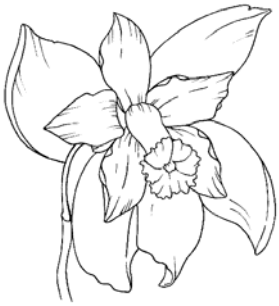

Orchidea

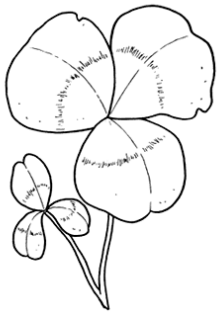

trifoglio

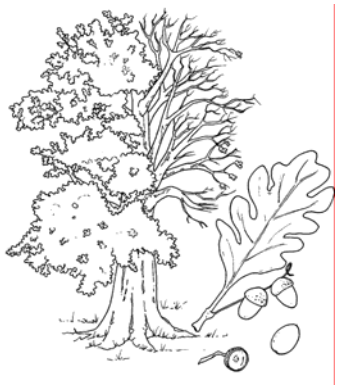

quercia

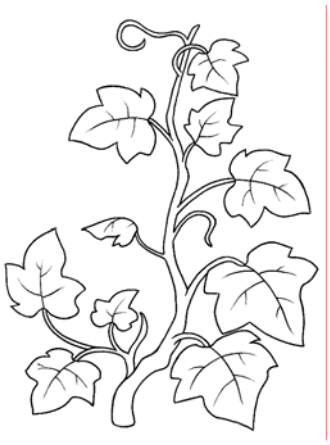

Edera

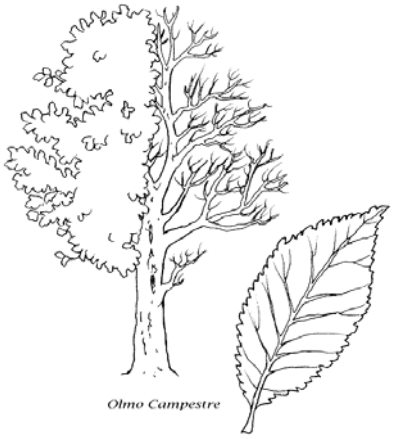

olmo

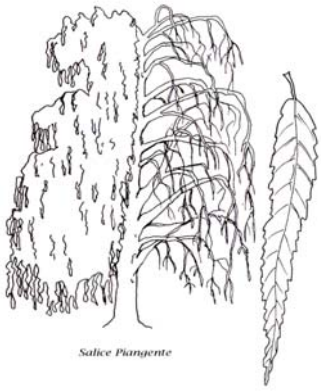

salice

Ora forma i sottoinsiemi in base alle indicazioni e scrivi il nome delle piante nella colonna giusta.

<u>Piante a fusto legnoso</u>	<u>Piante a fusto erbaceo</u>
.....	.....
.....	.....
.....	.....
.....	.....

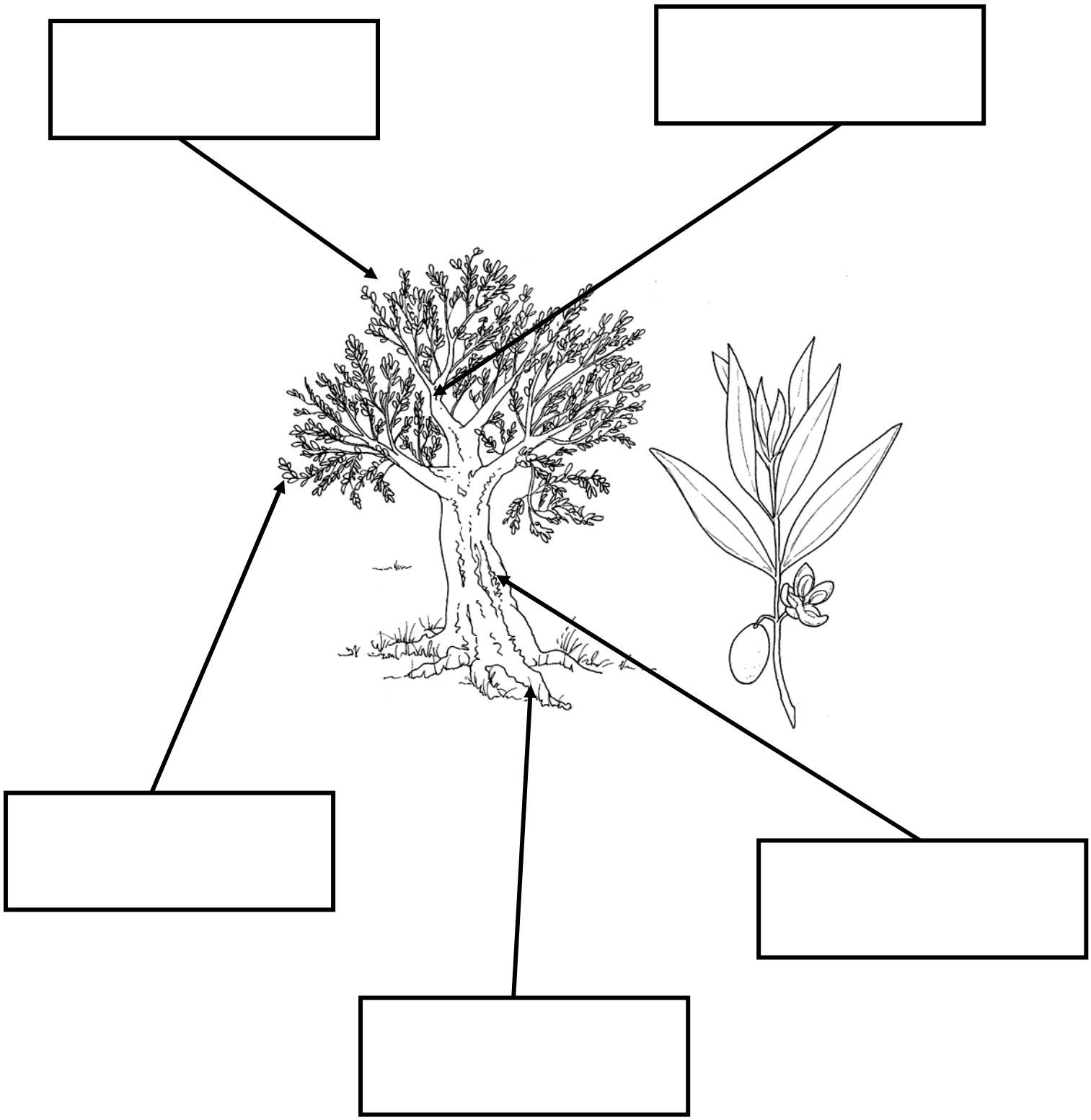

- **Inserisci nelle caselle il nome delle parti che costituiscono l'olivo e poi leggi le informazioni.**

Radici,foglie, tronco,ramo, chioma.

Quanti alberi

- *Gli alberi si riconoscono dalla forma della loro **chioma** e del **tronco***

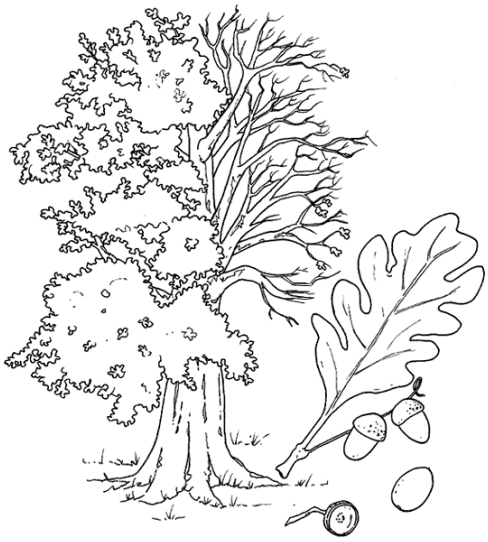

***Osserva le immagini**, leggi le descrizioni e completa.*

La **chioma** ha la forma di un'enorme semisfera. I **rami** sono robusti. Il suo **tronco** è grosso e possente.

È …….....

Quercia

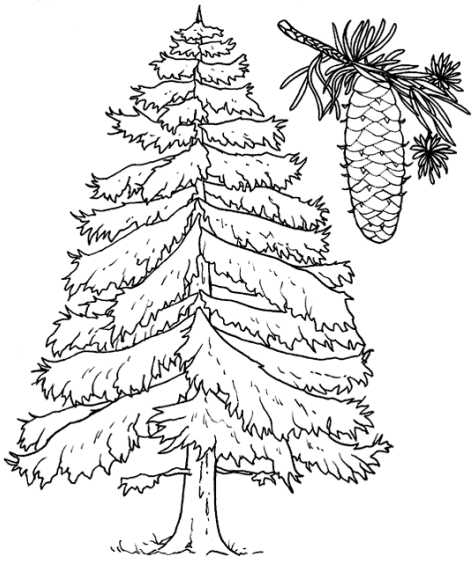

La sua **chioma** fa pensare a una fiamma. I **rami** sono pieni di **foglie** a forma di ago. Il suo **tronco** è dritto.

È …….

Abete

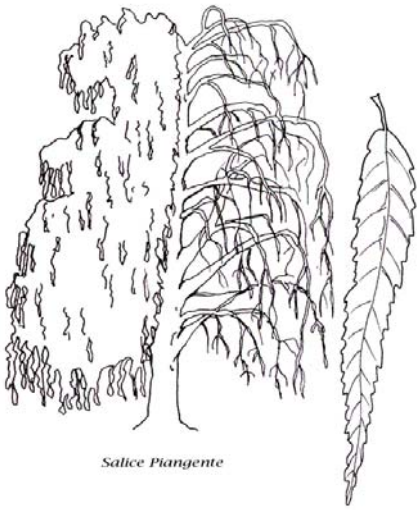

La sua **chioma** assomiglia al getto d'acqua di una fontana. I **rami**, lunghi e sottili, scompaiono tra le **foglie**. Il **tronco** è dritto. È …….

Salice

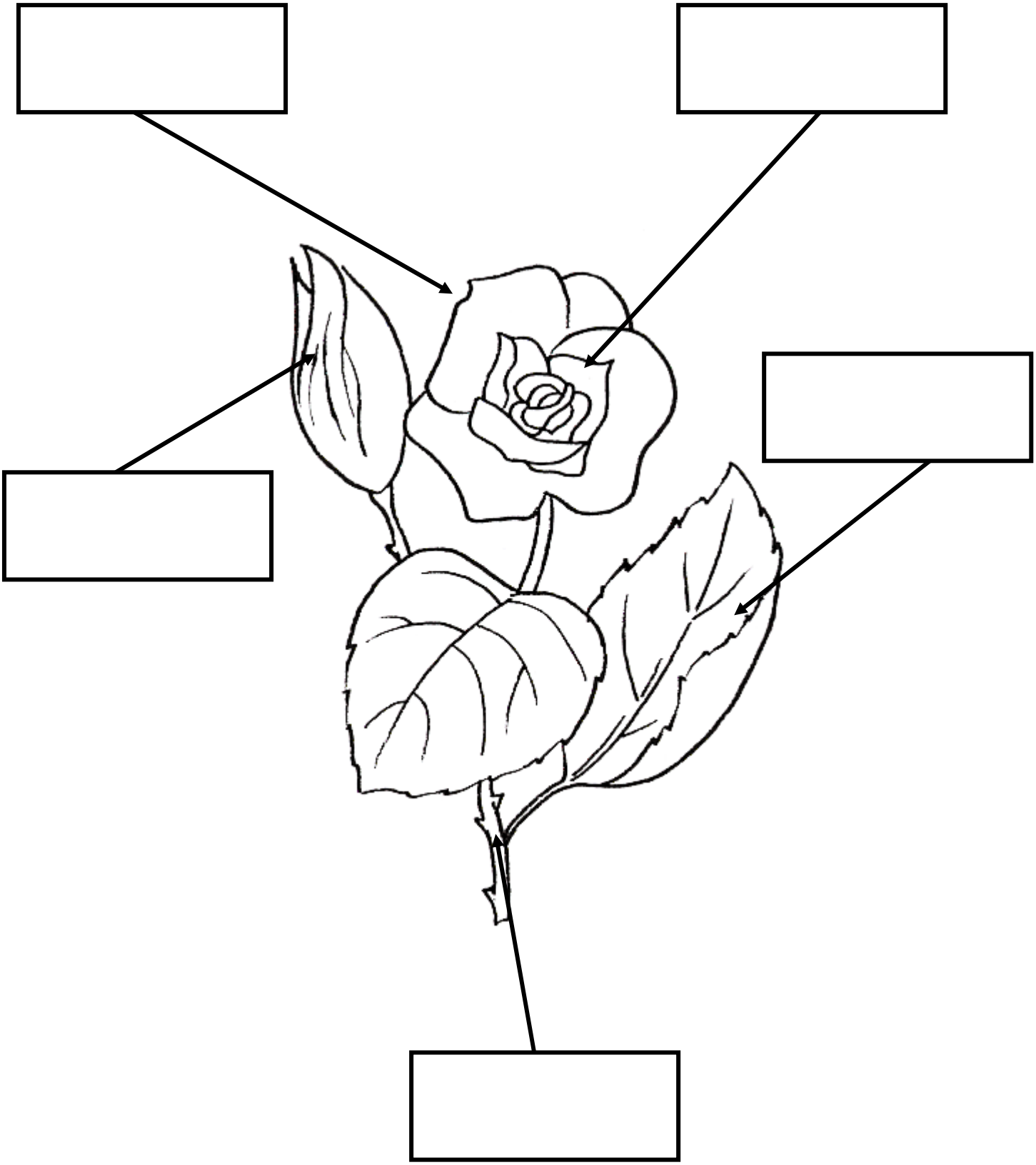

- **Osserva l'immagine di questa rosa e scrivi i termini giusti nelle caselle,poi scopri tante notizie sul fiore.**

Corolla, petali, foglie, sepali, peduncolo.

Il cactus

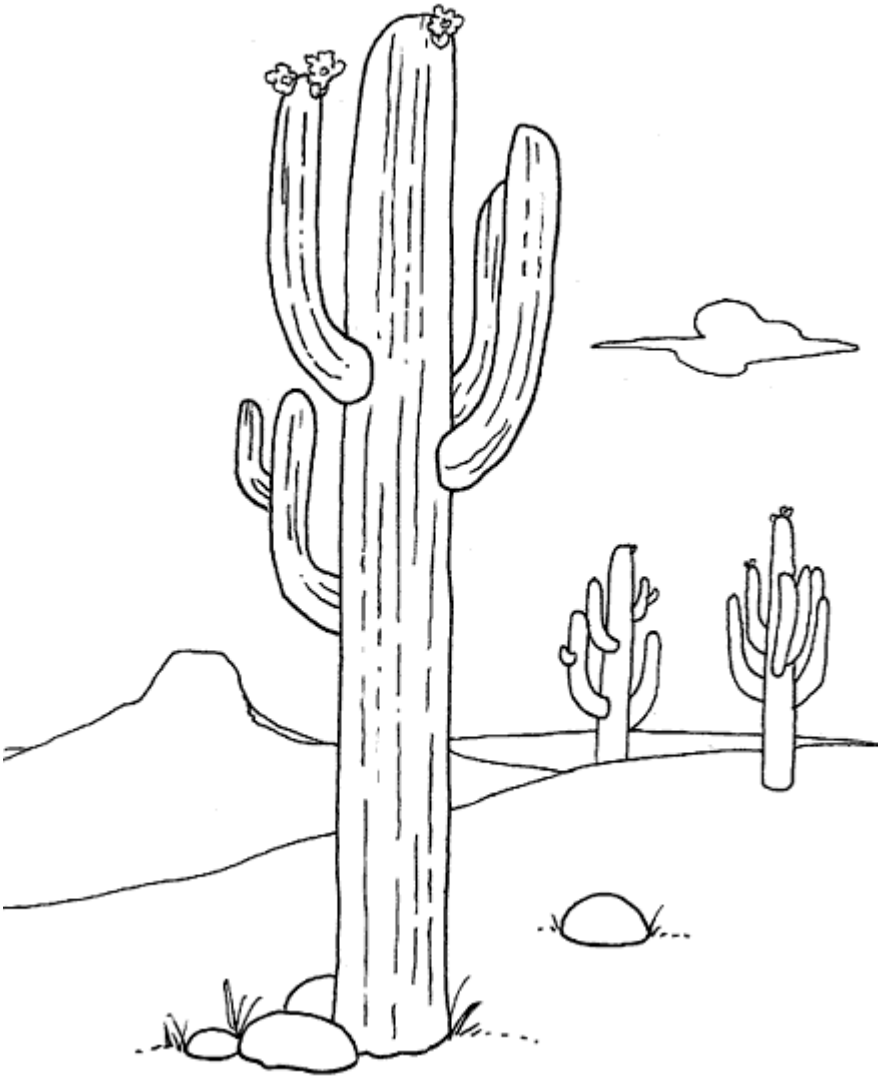

I fiori del prato

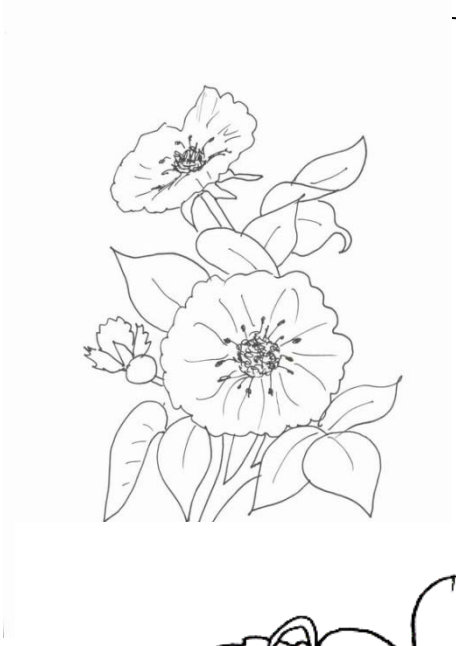

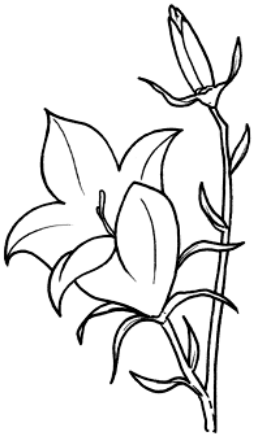

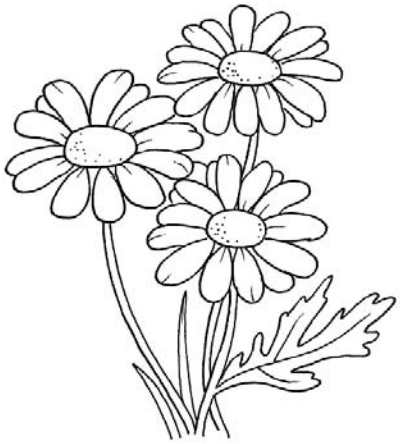

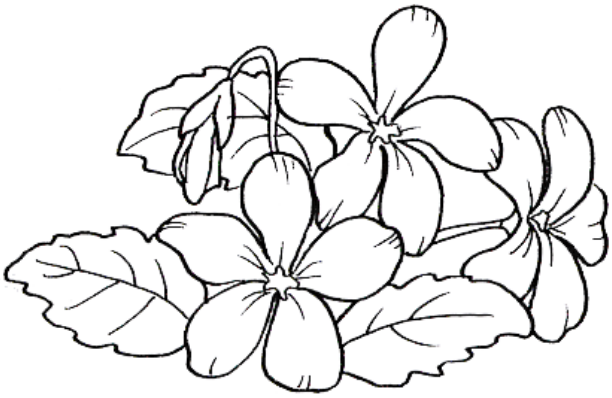

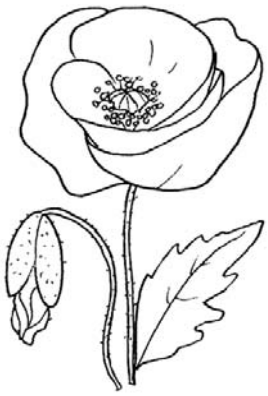

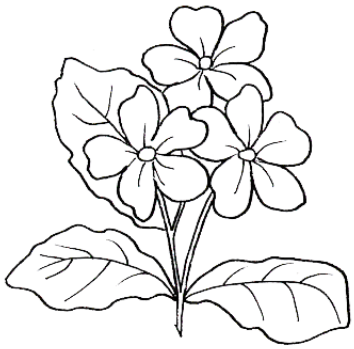

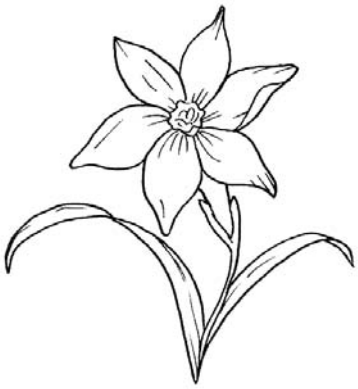